Vi køber masser af drenge ting.

Print og laminér

Læg alle opgaverne på gulvet
– og læg ”pengene” på den rigtige
Plade.

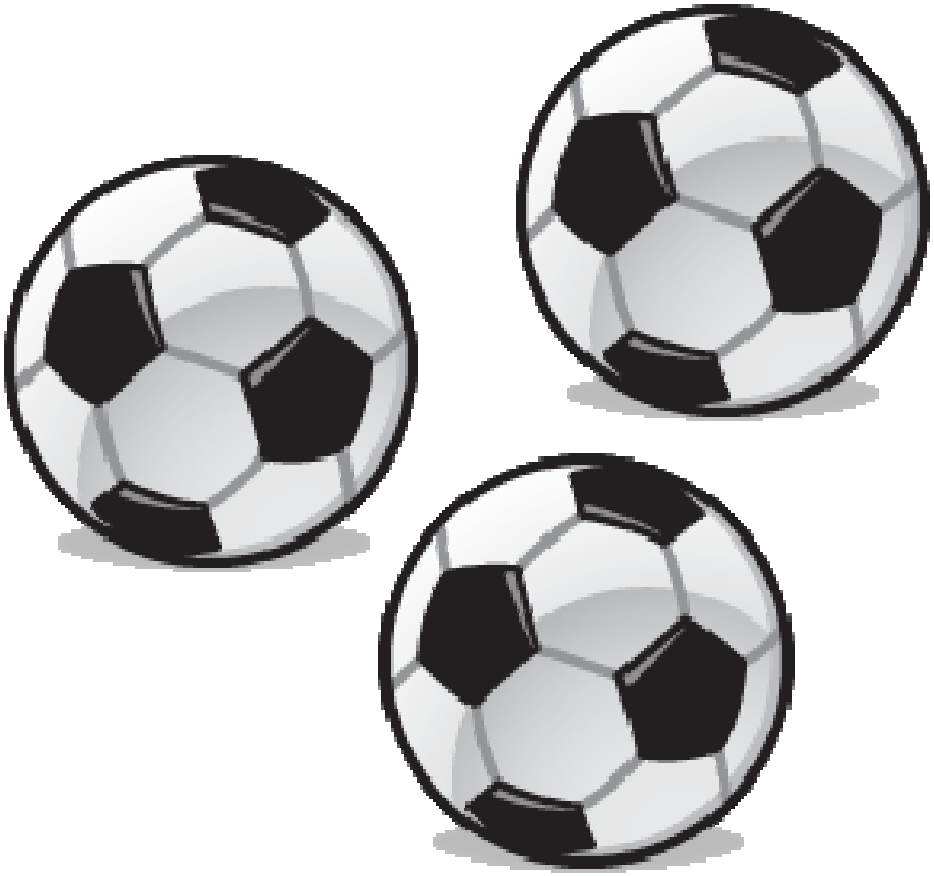

Hver bold koster 10 kr.
Hvor meget koster 3 bolde?

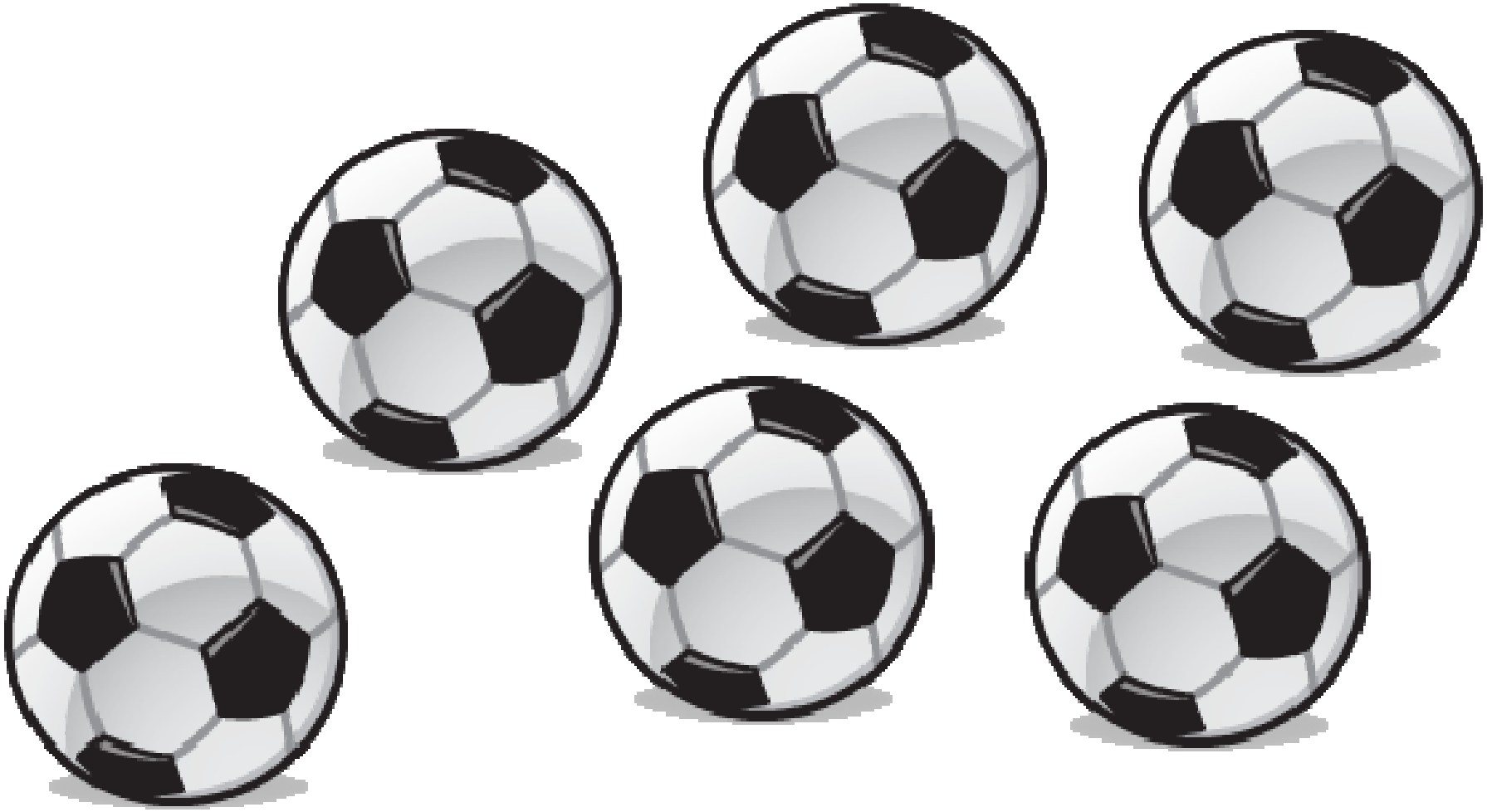

Hver bold koster 10 kr.
Hvor meget koster 6 bolde?

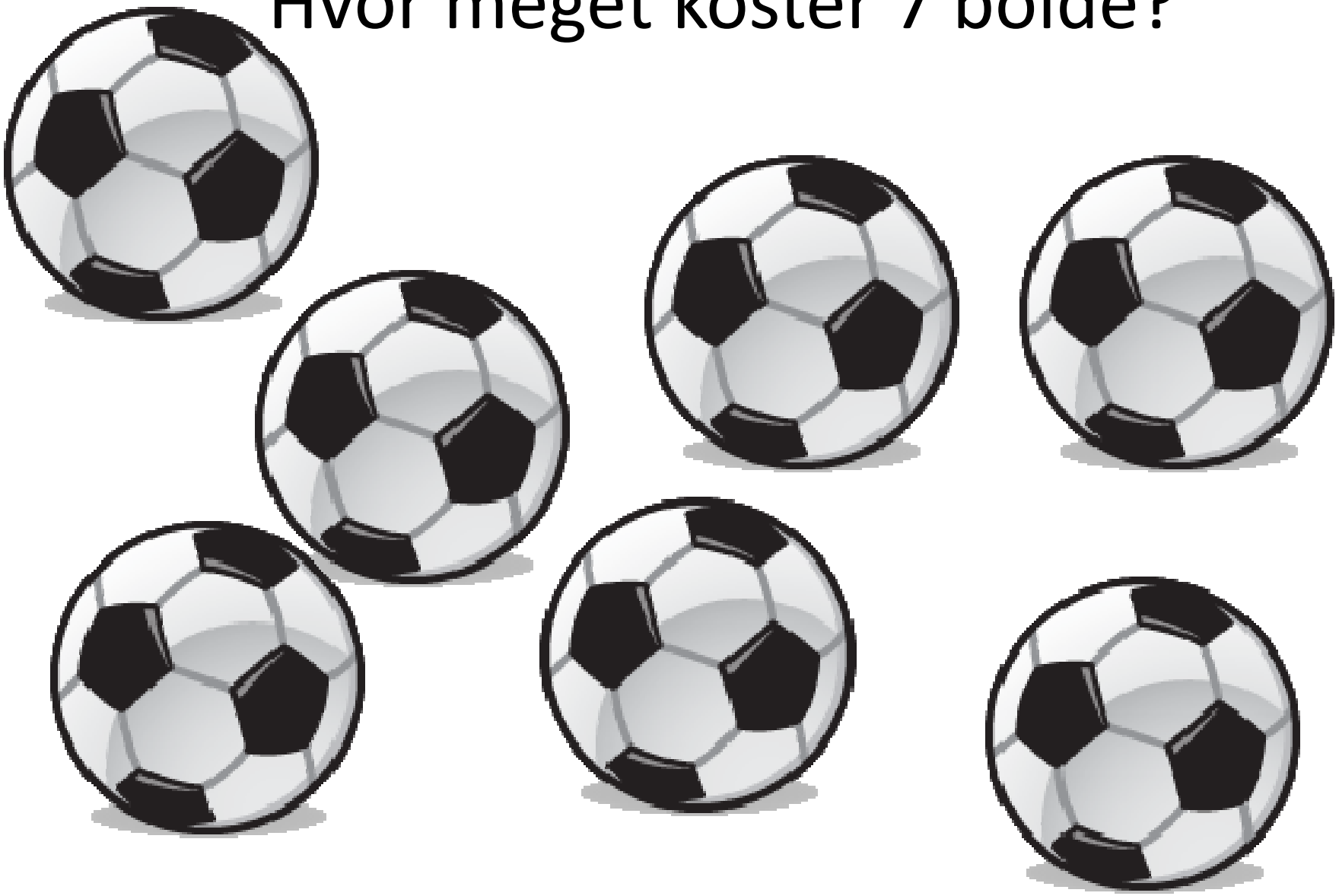

Hver bold koster 10 kr.
Hvor meget koster 7 bolde?

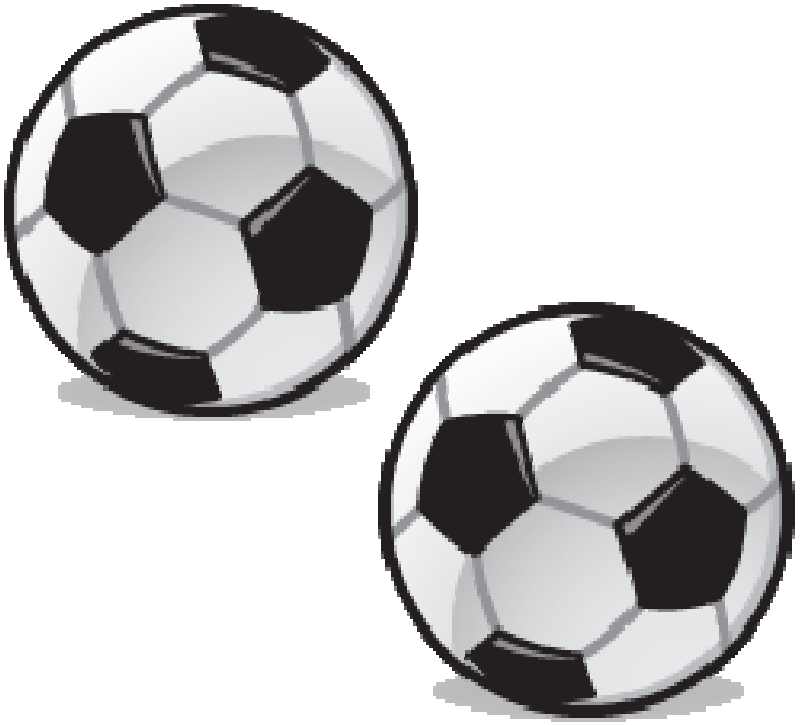

Hver bold koster 10 kr.
Hvor meget koster 2 bolde?

30 kr.

60 kr.

20 kr.

70 kr.

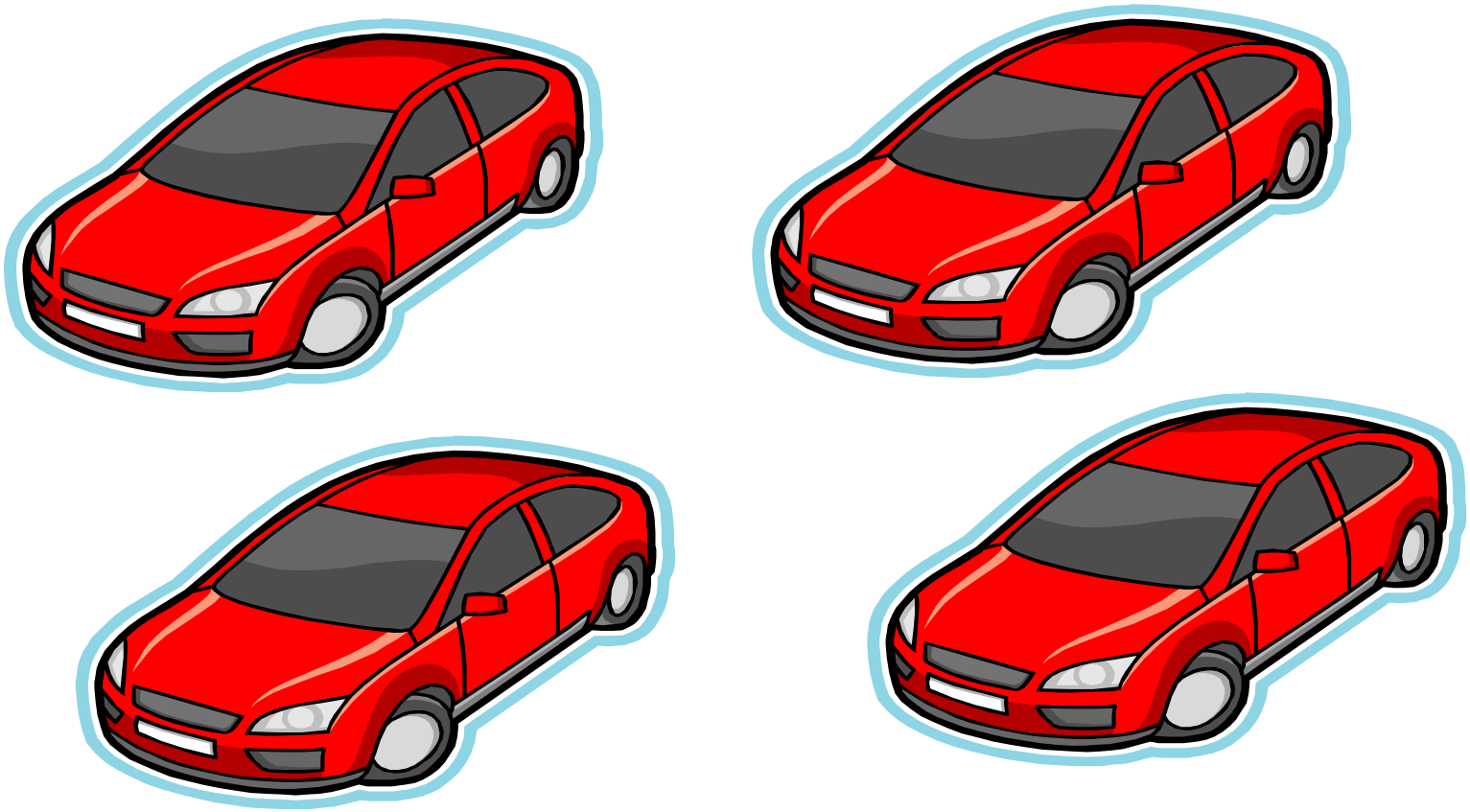

Hver bil koster 5 kr.

Hvor meget koster 4 biler?

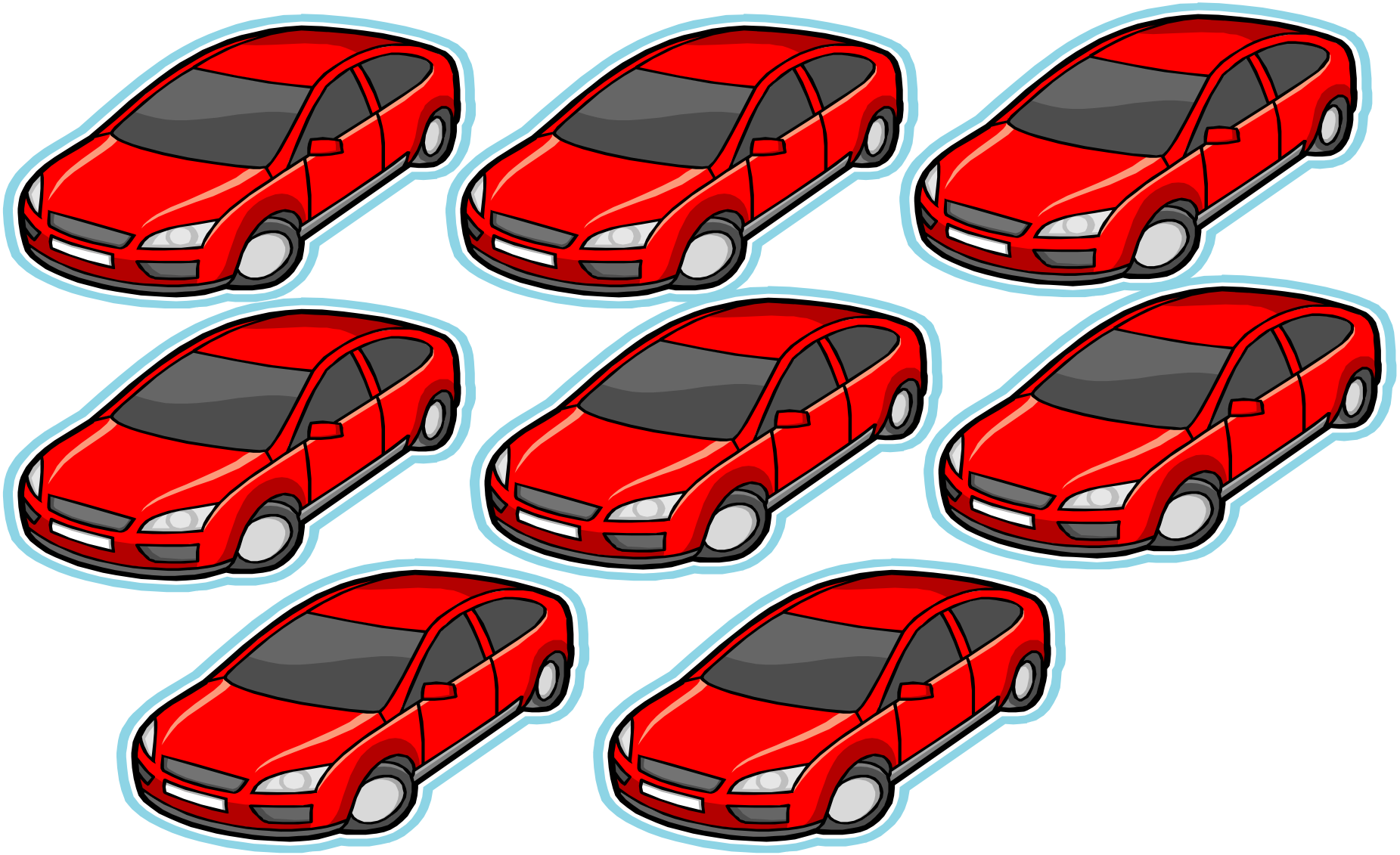

Hver bil koster 5 kr.

Hvor meget koster 8 biler?

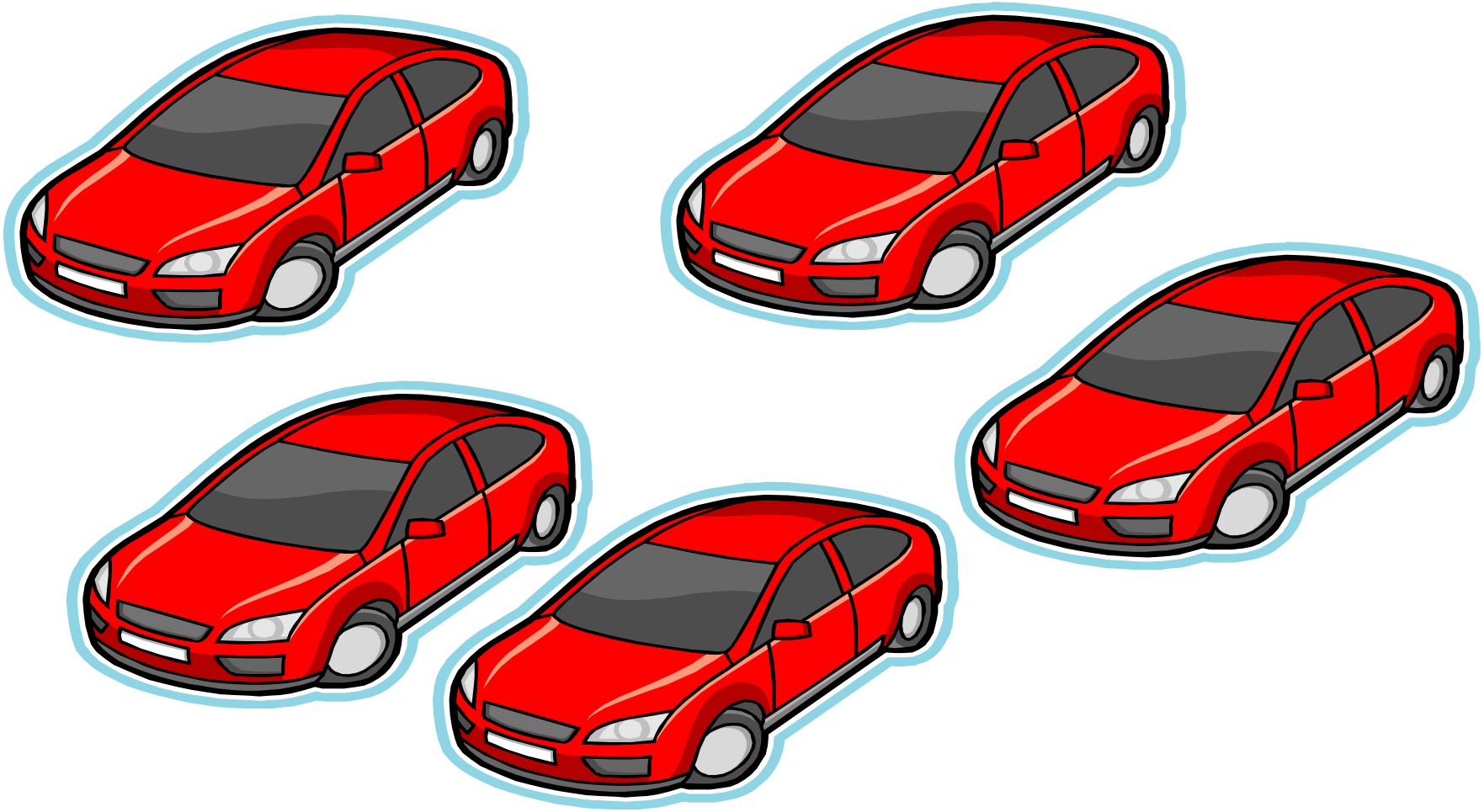

Hver bil koster 5 kr.

Hvor meget koster 5 biler?

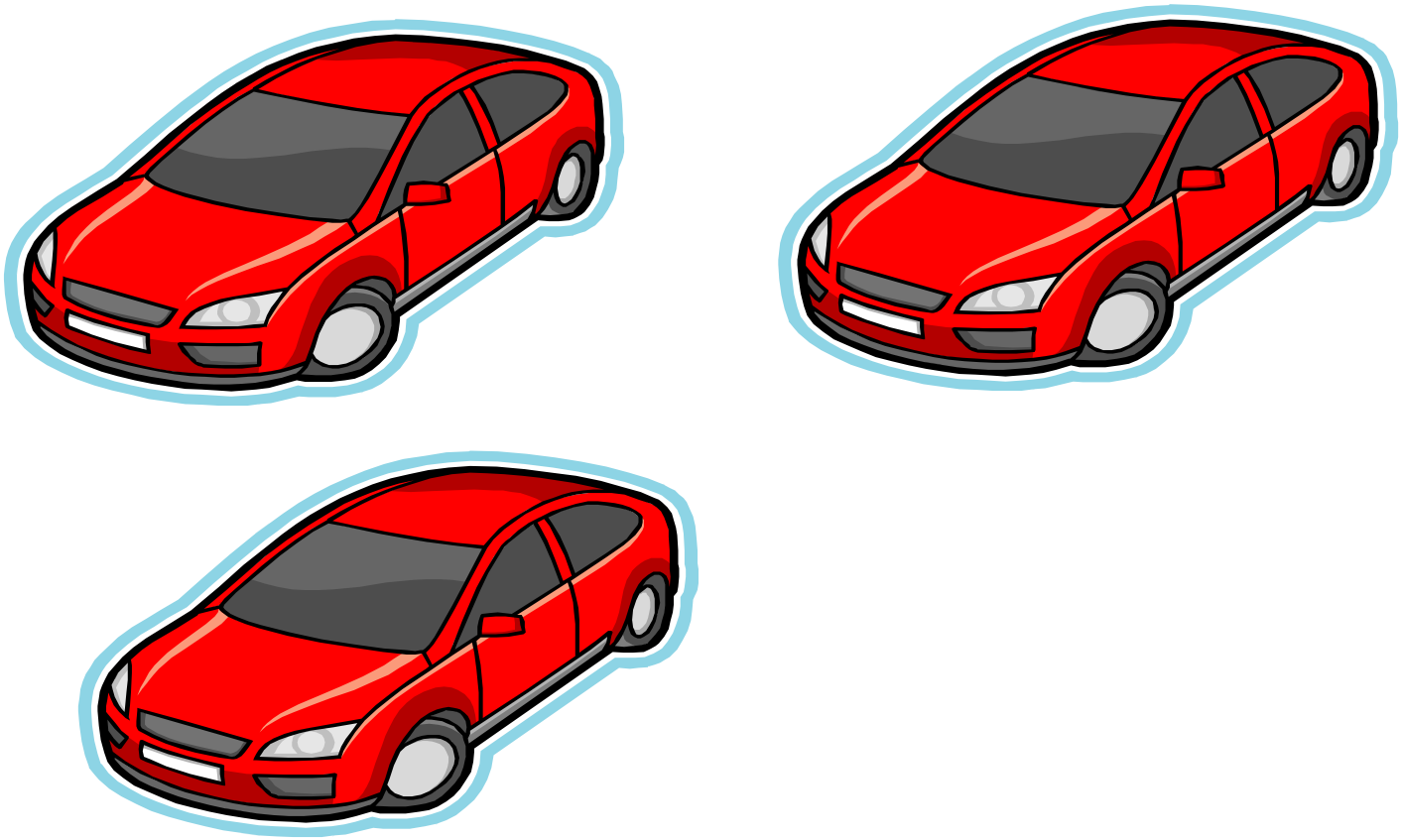

Hver bil koster 5 kr.

Hvor meget koster 3 biler?

15 kr.

25 kr.

40 kr.

20 kr.

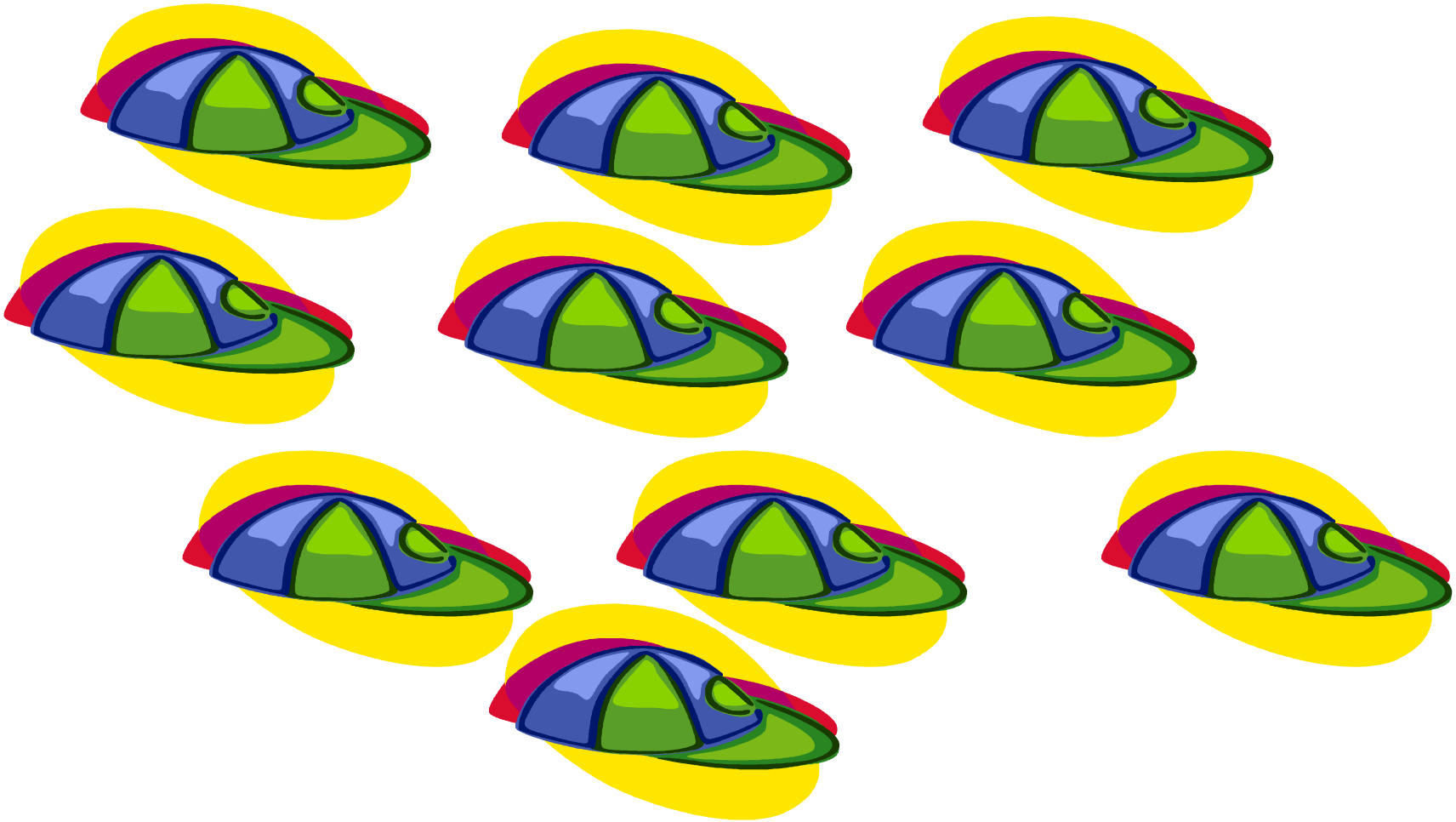

Hver hat koster 2 kr.
Hvor meget koster 10 hatte?

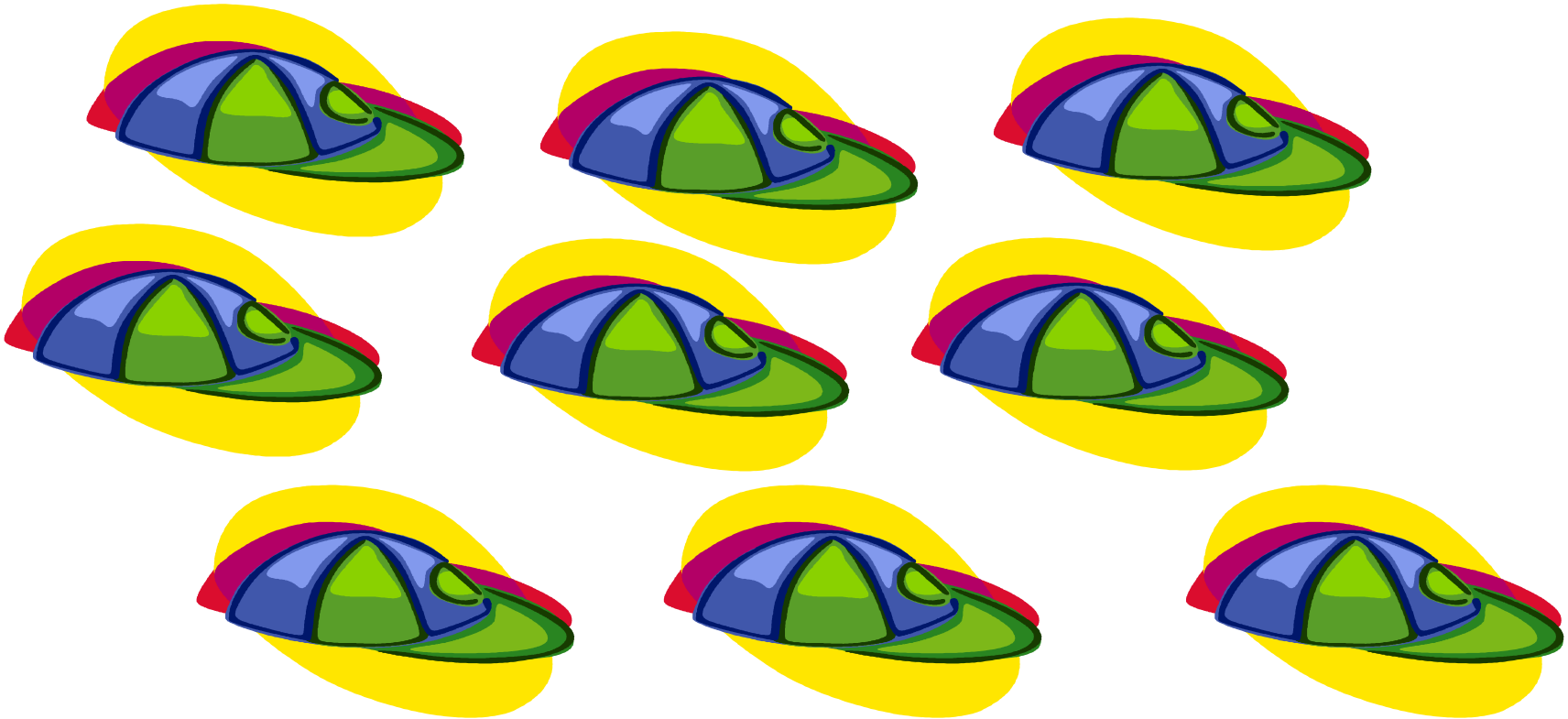

Hver hat koster 2 kr.
Hvor meget koster 9 hatte?

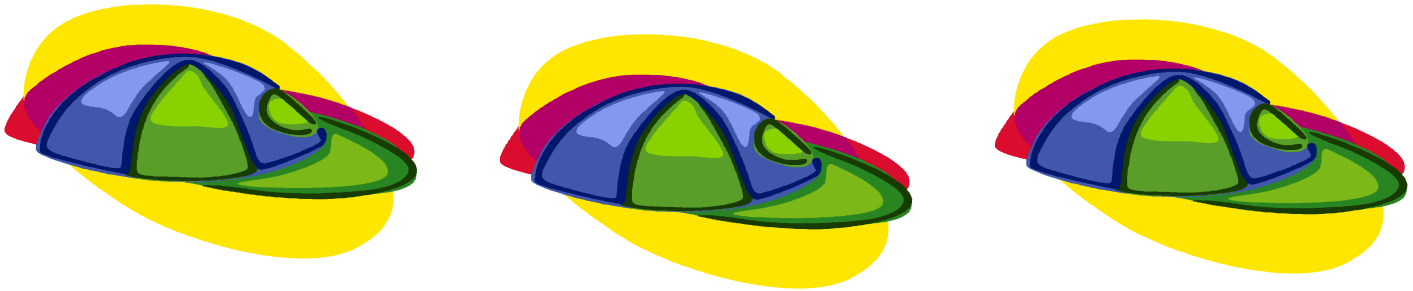

Hver hat koster 2 kr.
Hvor meget koster 3 hatte?

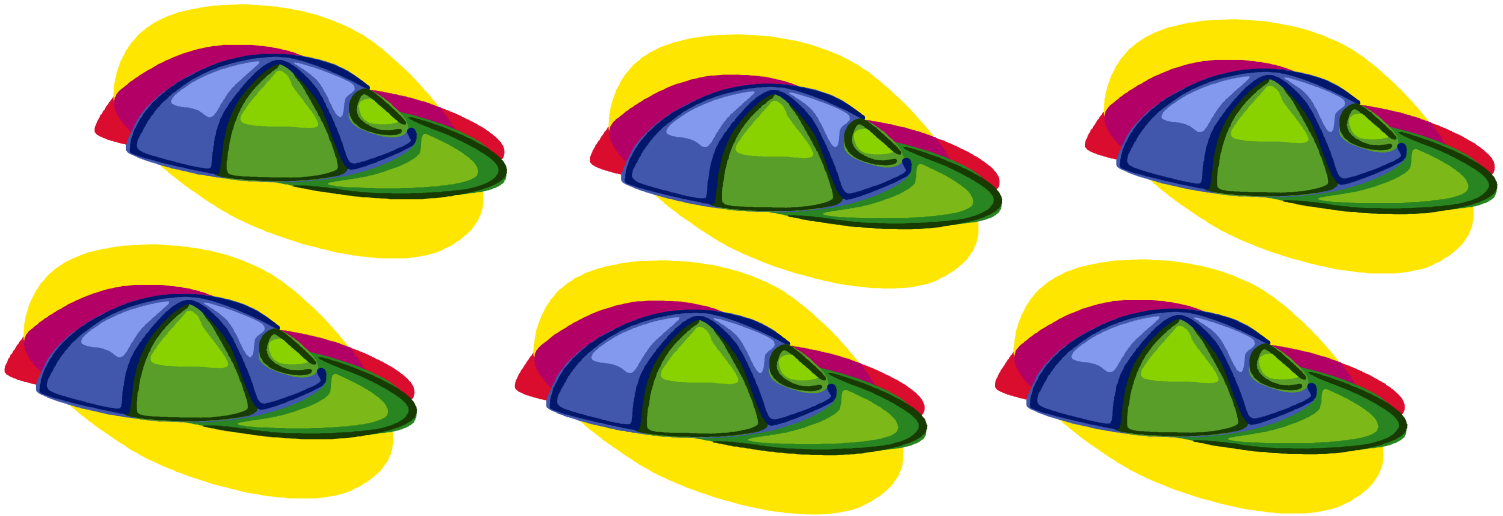

Hver hat koster 2 kr.
Hvor meget koster 6 hatte?

12 kr.

6 kr.

20 kr.

18 kr.